LA BANQUISE

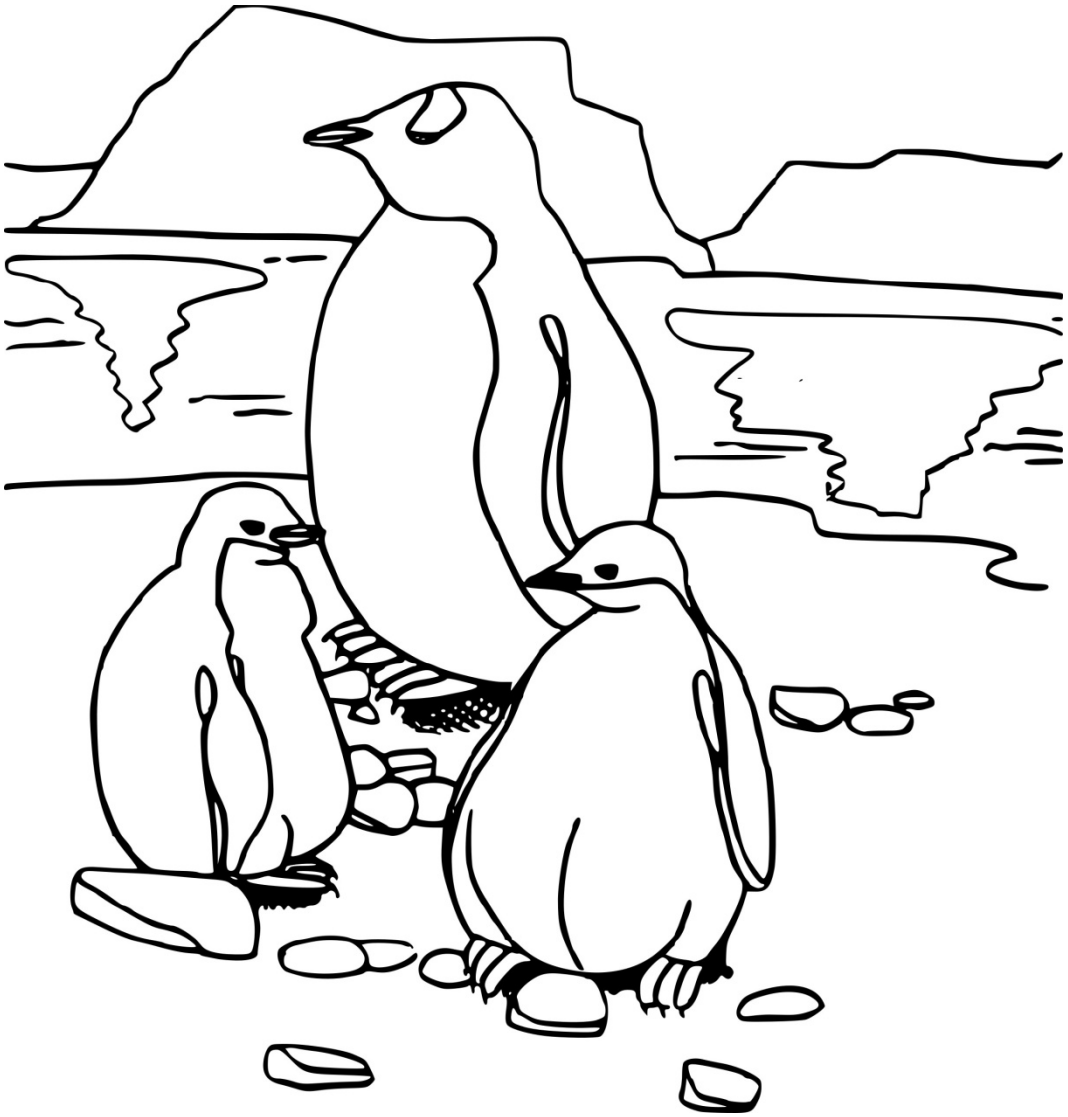

1.

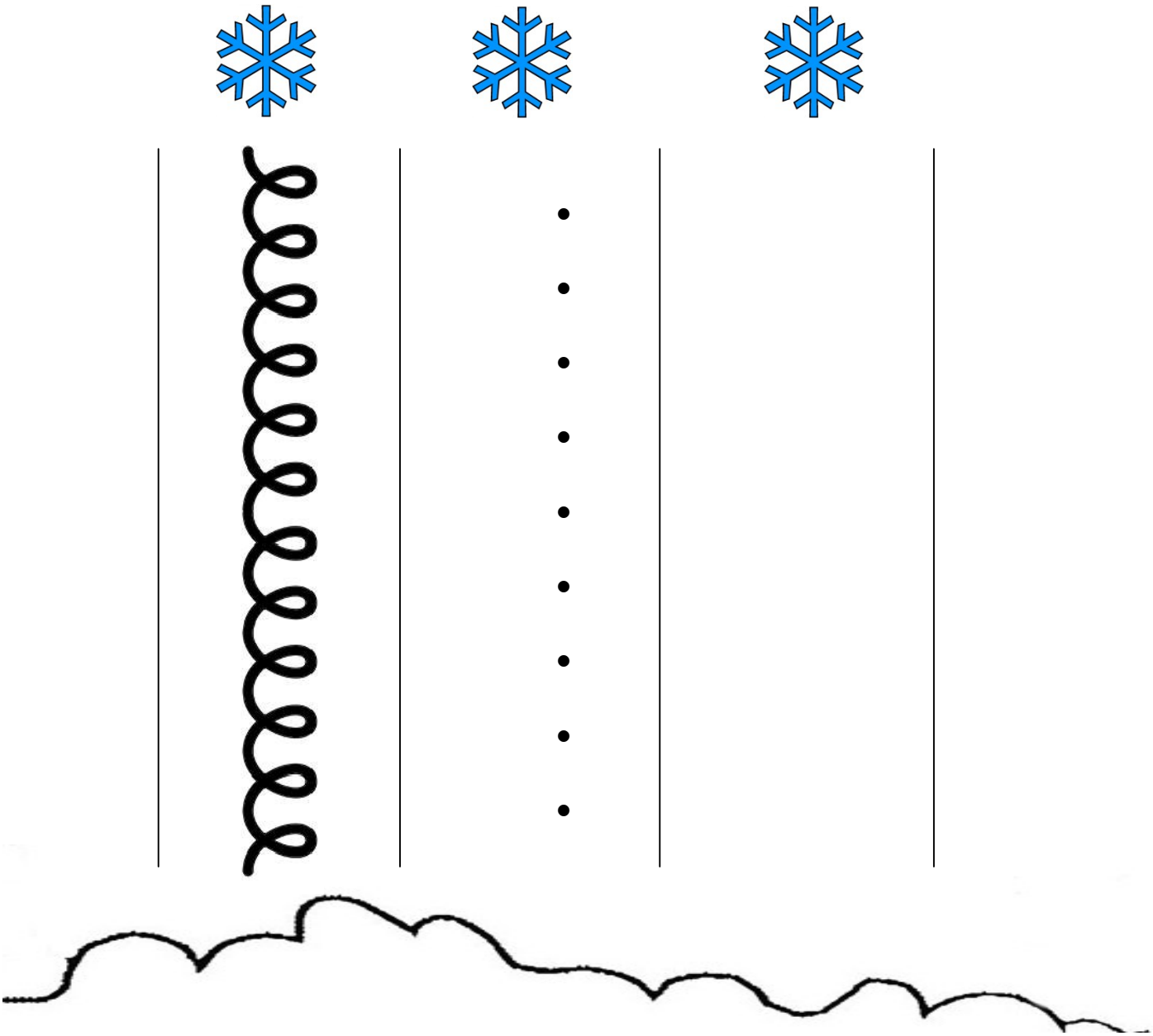

Graphisme : dessine des boucles pour représenter les flocons de neige qui tourbillonnent.

2. écris les mots ours et glace en cursif

ours

glace

3. Calcul

. Papa Ours Polaire a pêché **3** poissons et Maman Ours Polaire en a pêché **2**.

Combien ont-il pêché de poissons ensemble ? _____

. Sur le museau du phoque, il y a **5** flocons de neige. **4** autres sont tombés sur son museau.

*Combien y-a-t-il de flocons de neige sur le museau du phoque ?*_____

. Sur la banquise il y a **8** manchots empereurs. **4** manchots empereurs ont plongé dans l'océan.

Combien reste-t-il de manchots sur la banquise ? _____

4. Colle les images séquentielles dans le bon ordre

.

5.

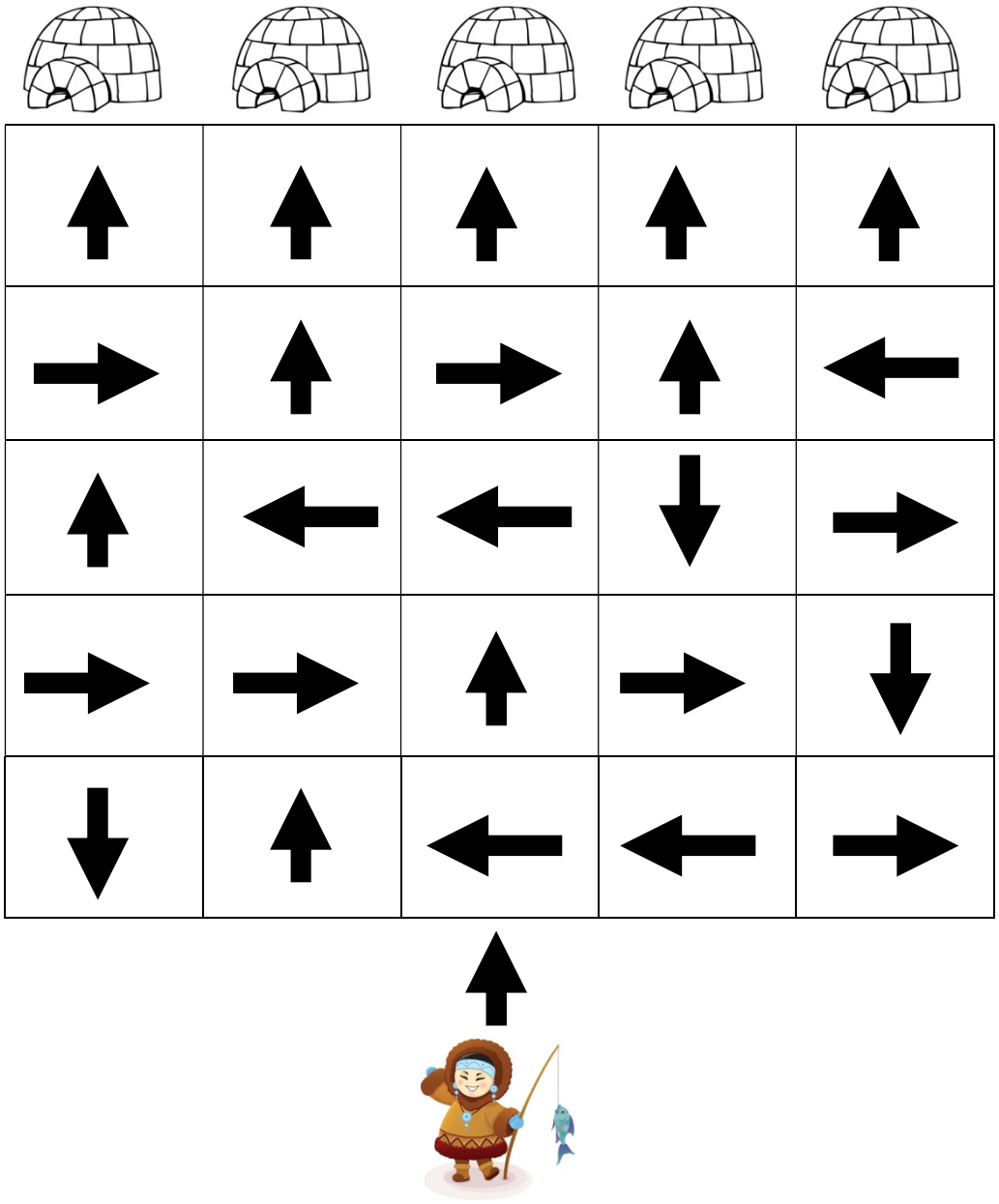

aide l'inuit à retrouver son igloo

6.

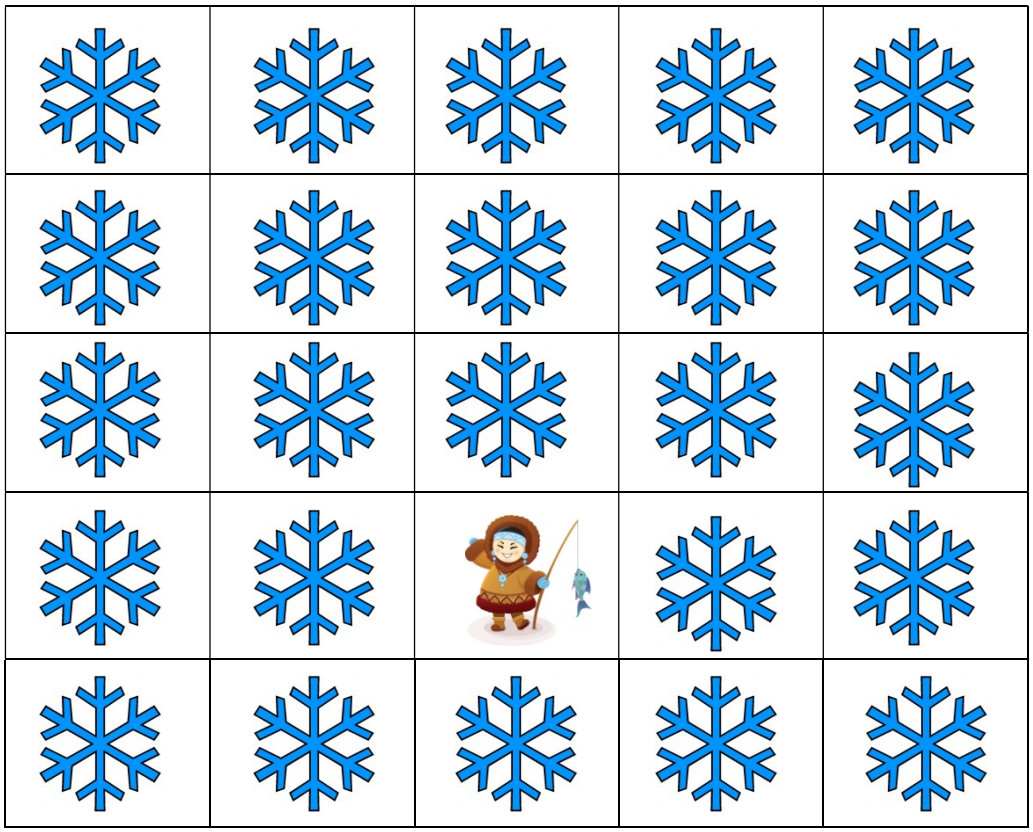

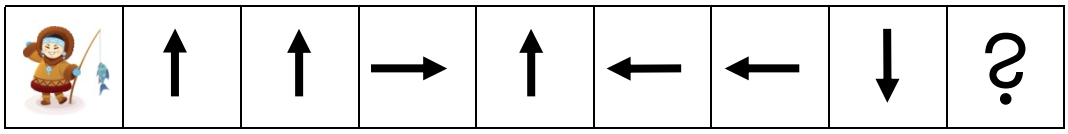

Colle l'igloo sur la bonne case en t'aidant du code

ETIQUETTES A DECOUPER

4.

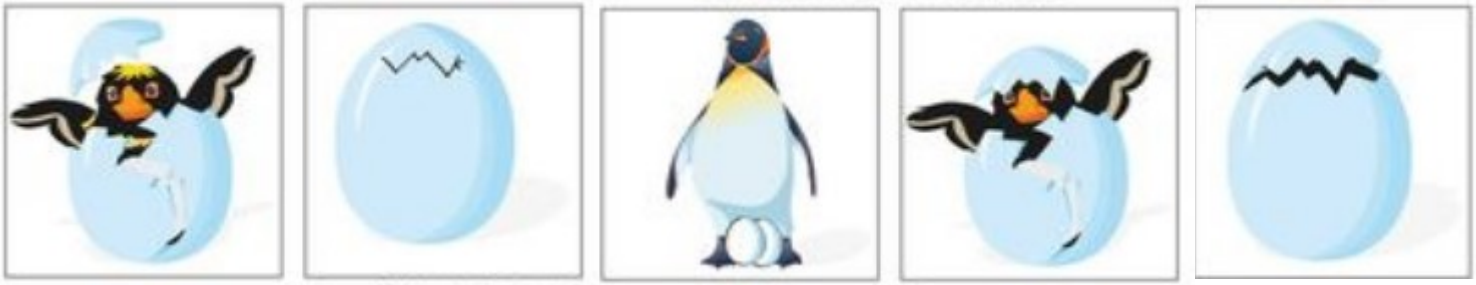

Les images séquentielles

6.

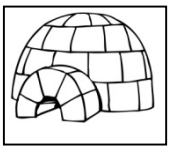

l'igloo à coller